おなまえの かずかぞえ

いくつ あるかな？ かずを □に かこう

なまえ　おなまえ

がつ　にち

☆☆☆

くるま

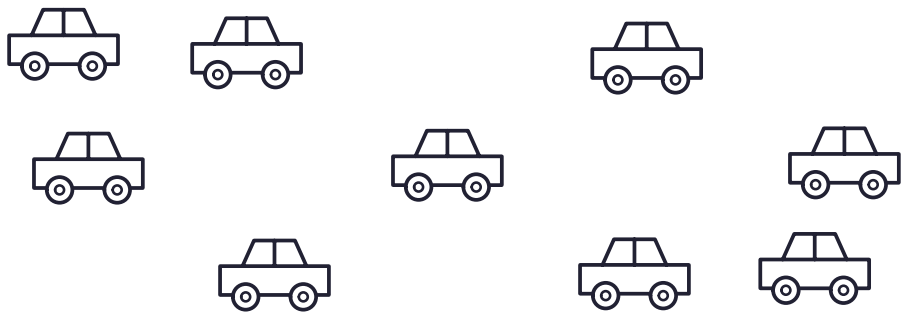

こ

バス

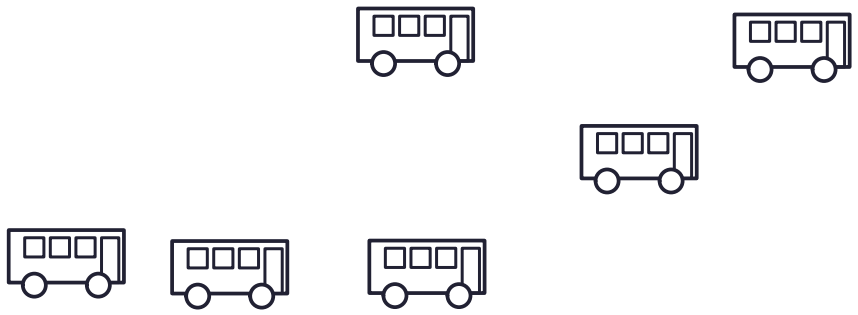

こ

でんしゃ

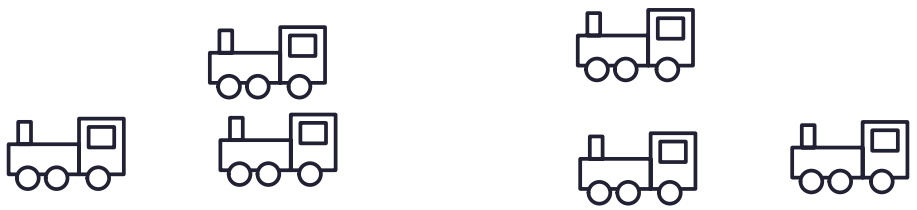

こ

こたえ: くるま 9・バス 6・でんしゃ 9

おなまえの たしざん

えを かぞえて、あわせて いくつかな？ □に かずを かこう

なまえ　おなまえ

がつ　にち

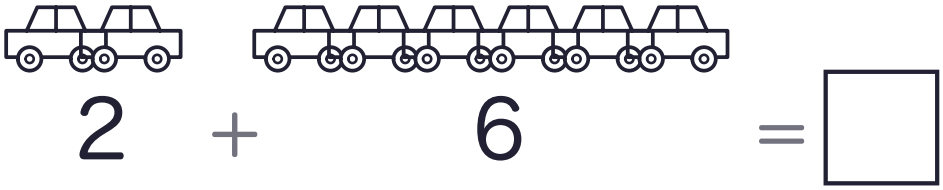

2 ＋ 6 ＝ □

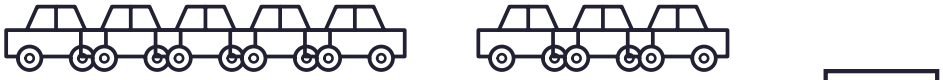

5 ＋ 3 ＝ □

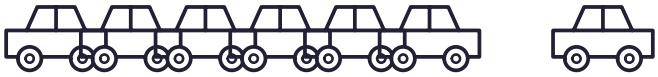

6 ＋ 1 ＝ □

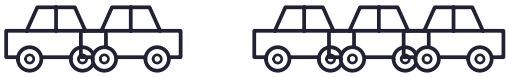

2 ＋ 3 ＝ □

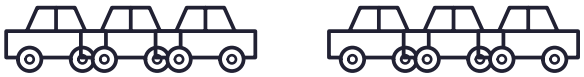

3 ＋ 3 ＝ □

こたえ: 2+6=8・5+3=8・6+1=7・2+3=5・3+3=6

おなまえの めいろ

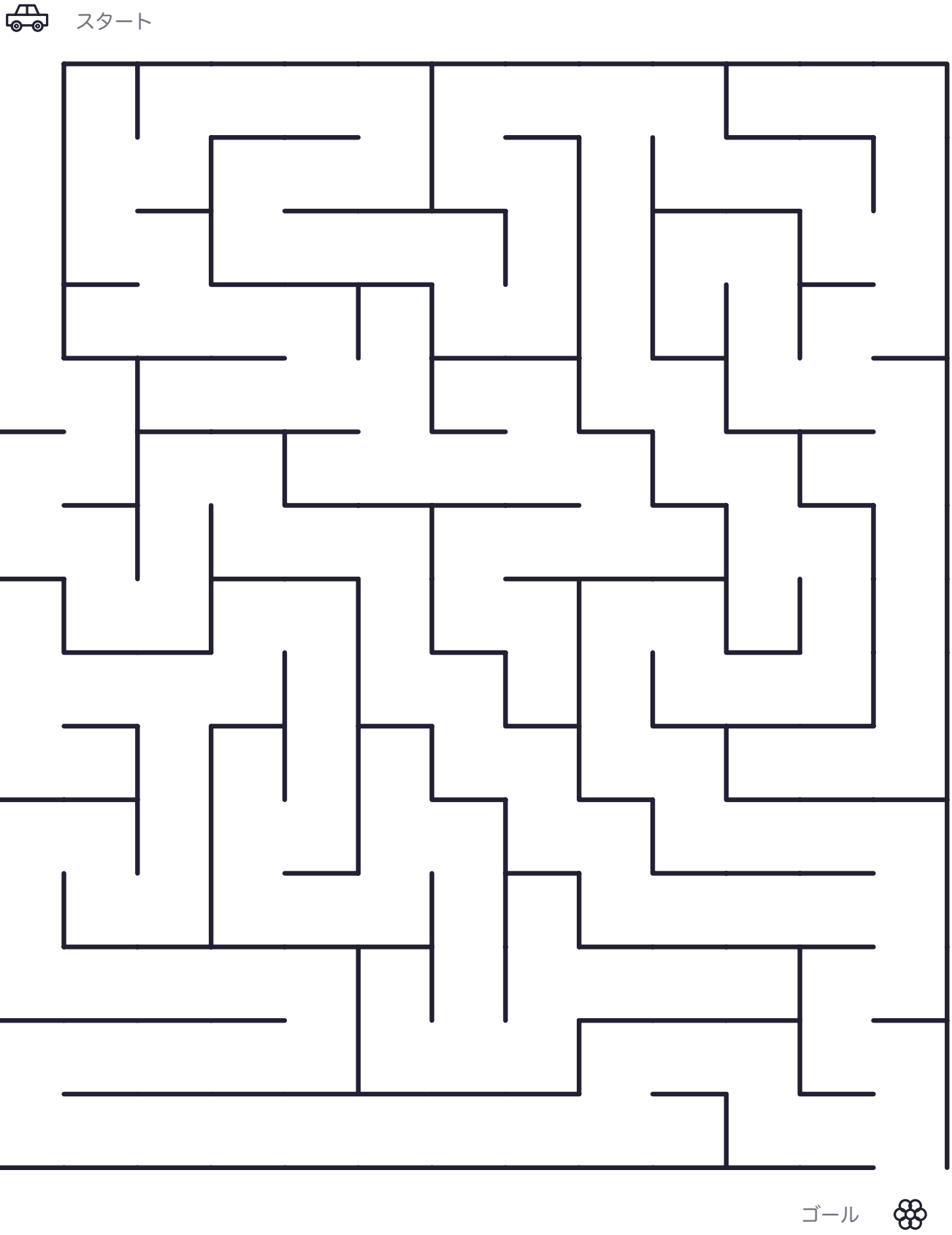

くるまを おはなばたけまで はしらせてね

なまえ　おなまえ

がつ　にち